CM1

Je fais le point (2)

Droites parallèles et perpendiculaires

1

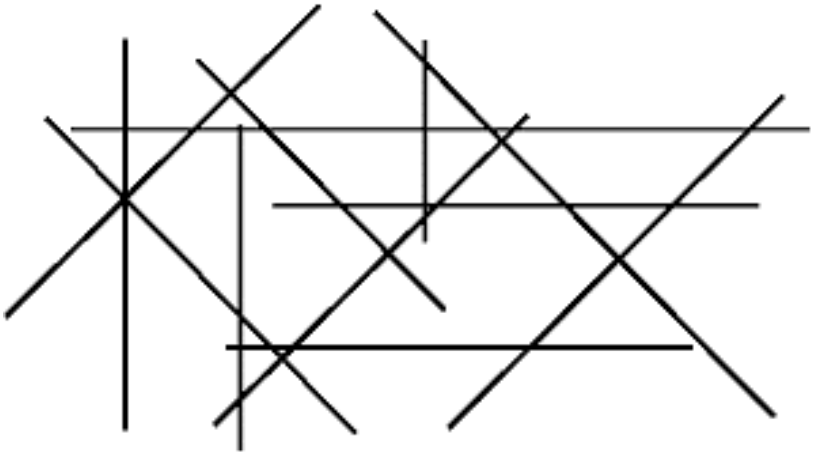

Repasse d'une même couleur les droites parallèles

2

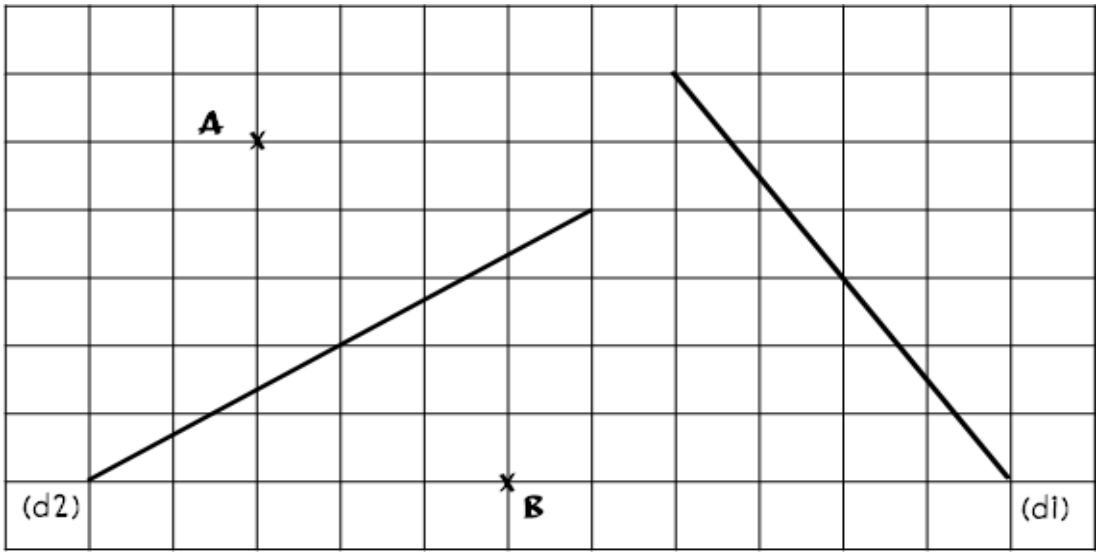

Trace sur le quadrillage :

* Une droite (a) parallèle à (d1) passant par A
* Une droite (b) parallèle à (d2) passant par B

3

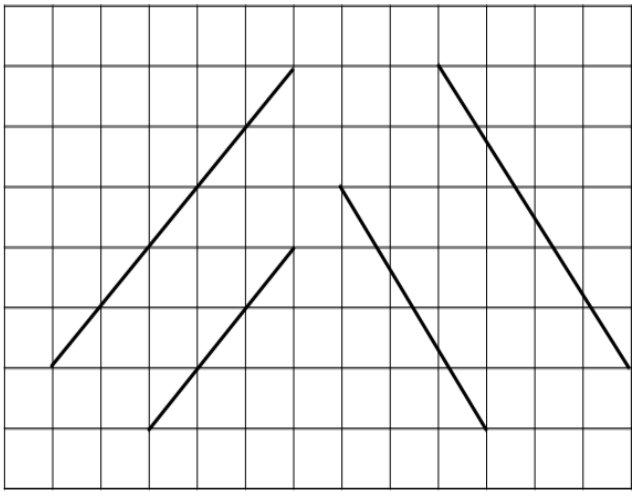

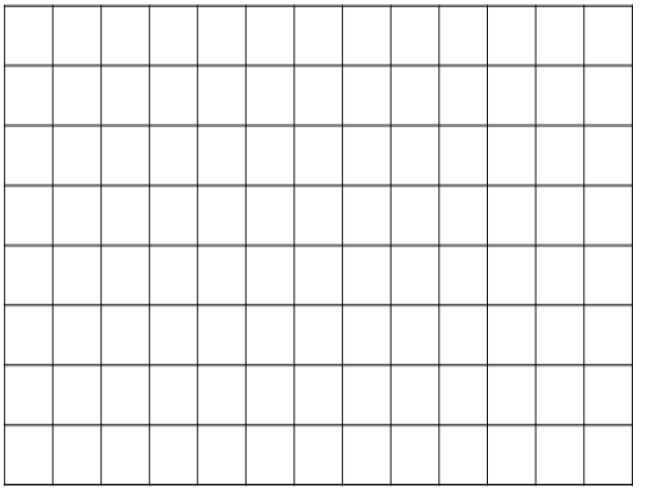

Reproduis ces droites parallèles

4

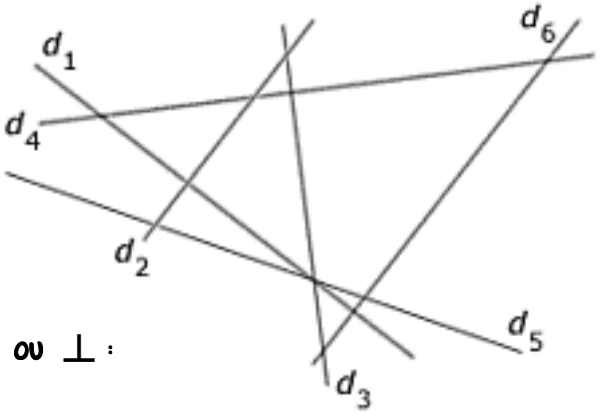

Repasse d'une même couleur les droites perpendiculaires et indique l'angle droit en rouge

5 Complète le tableau suivant avec les signes // ou ⊥ :
Utilise la figure de l'exercice précédent

	d1	d2	d3	d4	d5	d6
d1						
d2						
d3						
d4						
d5						
d6						

6 Trace des droites perpendiculaires :

1) À la droite (d1) passant par A et puis passant par B

2)

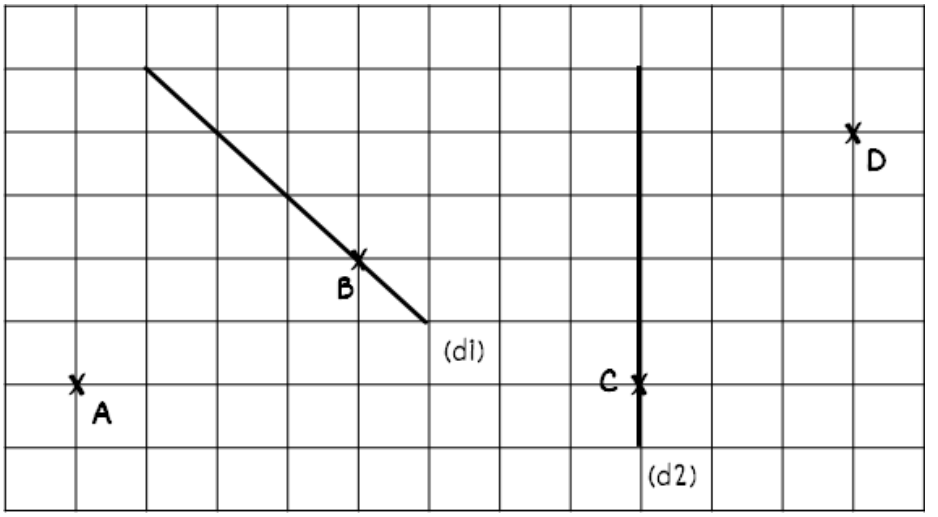

À la droite (d2) passant par C et puis passant par D

7

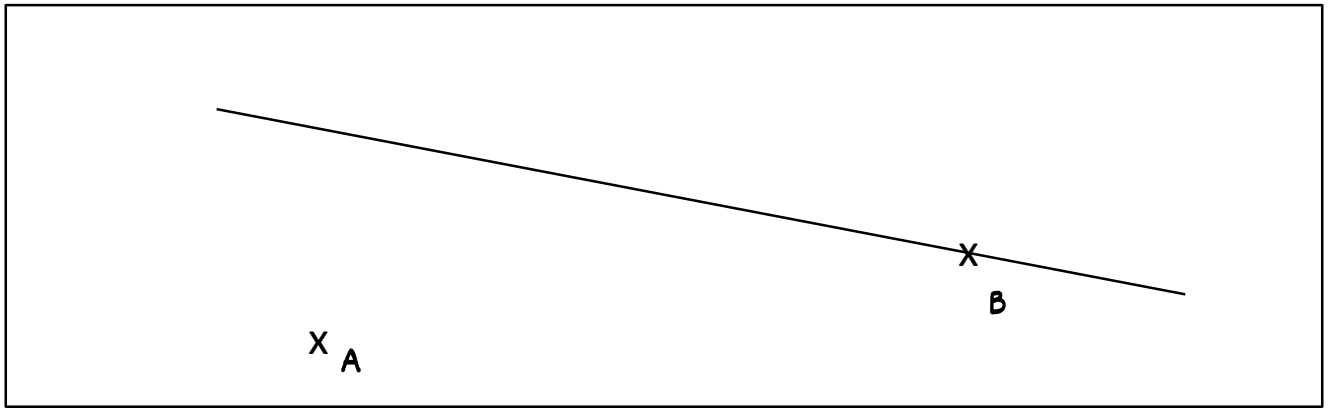

Trace des droites perpendiculaires à la droite (d) passant par A puis par B